Kakuro

Írjon minden fehér mezőbe egy számjegyet 1-től 9-ig úgy, hogy a fekete mezőbe írt számok azt mutassák, hogy az adott részmegfejtésen belül mennyi a számok összege. Egy részmegfejtésen belül nem lehet számismétlődés.

Minta

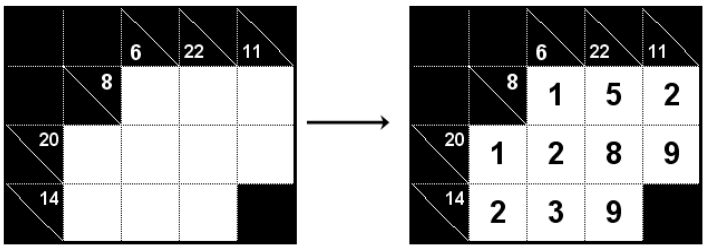

●●●●●●●○○○

nr.417

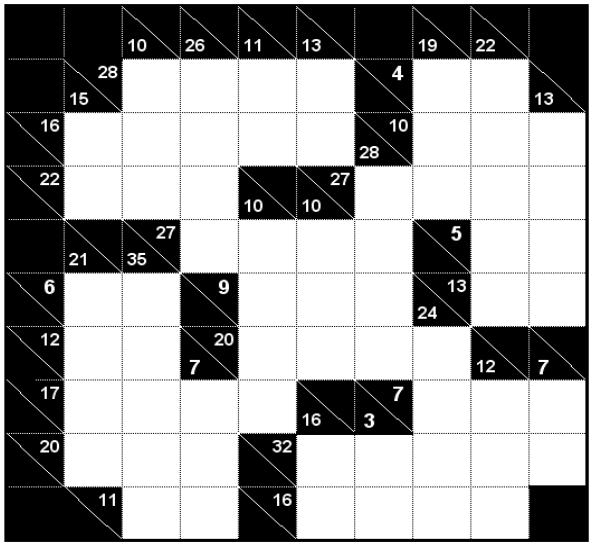

●●●●●○○○○○

nr.416

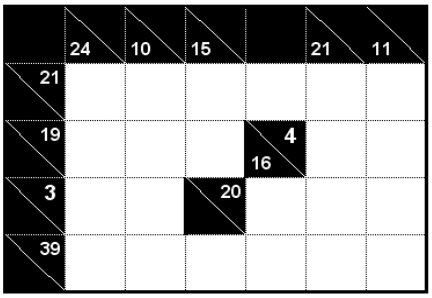

●●●●●●●○○○

nr.418

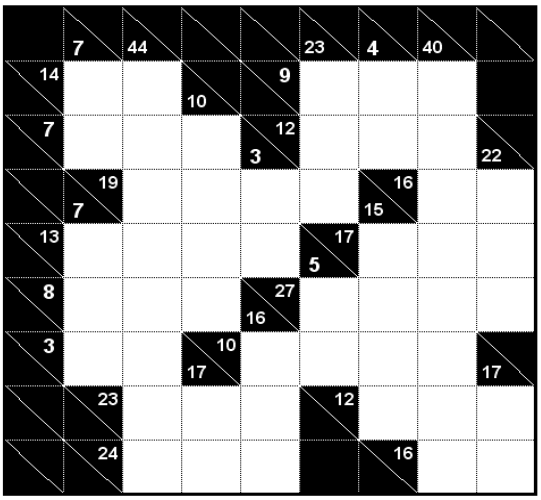

●●●●●●●●○○

nr.419

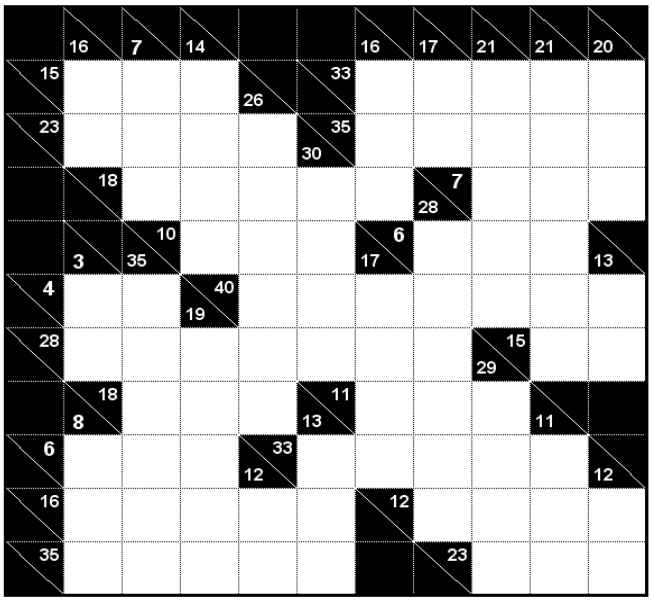